1. Na listech CLM a Histogramy otestujte platnost centrální limitní věty podle zadání.
2. Na listu Velikost vzorku otestujte konvergenci průměru.
3. Pokud vám to nestačí, zkopírujte součty ze sloupce R na listu CLM do Statistiky, vykreslete

e histogram o 10 sloupcích a testujte Shapiro-Wilkovým testem normalitu.

1.

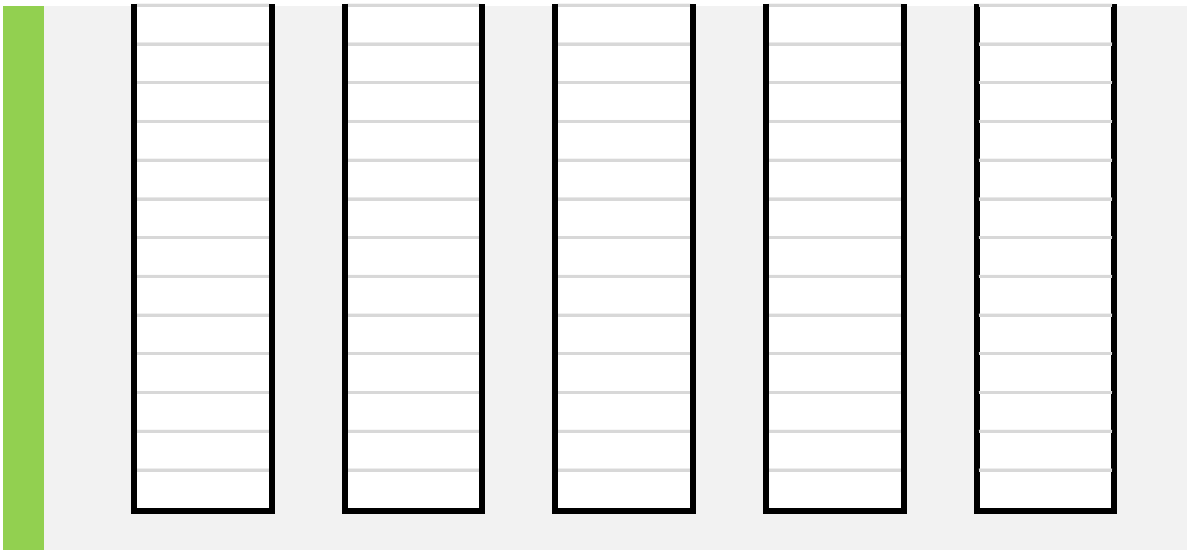

Použijte vhodné funkce k vygenerování náhodných čísel odpovídajících 200 hodům šestistě
2. Opakujte tentýž postup pro oblasti ve sloupcích F, H, J, L , N a P.
3. Pomocí funkce COUNTIF() spočtěte četnosti jednotlivých čísel na kostkách ve sloupcích D, I
3.

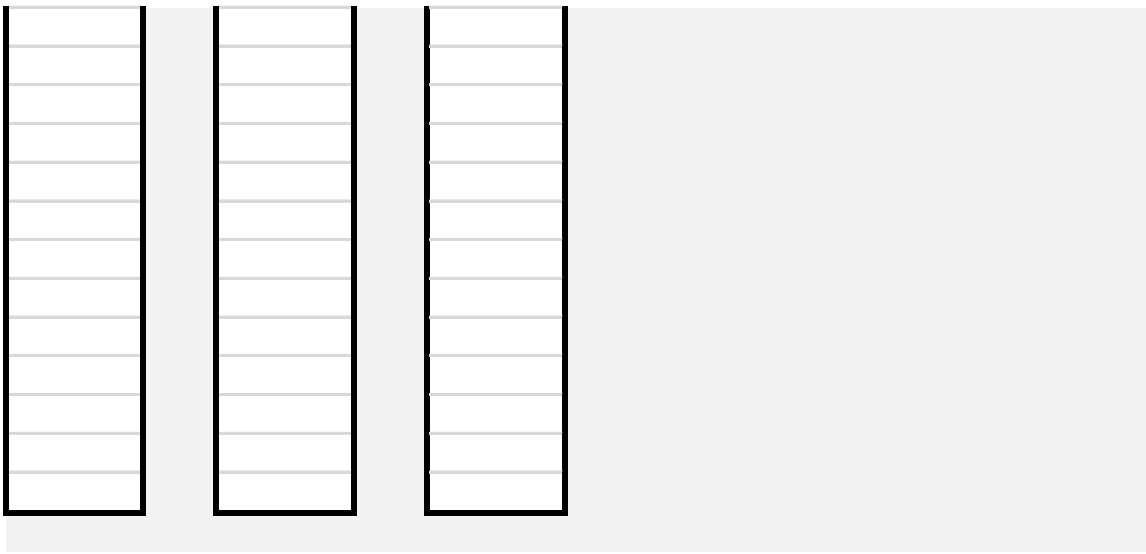

Na list Histogramy vložte sloupcový graf (histogram) se šesti sloupci, jejichž výška odpovídá
4. Použijte funkci SUMA() a do oblasti R12:R211 vložte řádkové součty předchozích osmi slou
5. Na list Histogramy vložte sloupcový graf (histogram) se 12 sloupci, jejichž výška odpovídá č
6. Okomentujte, proč se tvary obou histrogramů liší a co z nich lze vyčíst.

1. kostka	2. kostka	3. kostka	4. kostka	5. kostka

ěnnou kostkou (tj. celá čísla od 1 do 6). Tato čísla vepiště do oblasti D13:D212.

F, H, J, L, N a P.
á četnosti jednotlivých čísel na kostce.
pců (tj. celá čísla od 8 do 48). Pomocí funkce COUNTIFS() spočtěte četnosti v uvedených rozmez
etnosti hodnot v rozmezích 7-9, 10-12, 13-15, 16-18, 19-21, 22-24, 25-27, 28-30, 31-33, 34-36,

6. kostka	7. kostka	součet

Četnosti:

Četnost čísla 1 :	
Četnost čísla 2 :	
Četnost čísla 3 :	
Četnost čísla 4 :	
Četnost čísla 5 :	
Četnost čísla 6 :	

ích.
37-39, 40-42.

Četnost v rozmezí	7 - 9 :	
Četnost v rozmezí	10 - 12 :	
Četnost v rozmezí	13 - 15 :	
Četnost v rozmezí	16 - 18 :	
Četnost v rozmezí	19 - 21 :	
Četnost v rozmezí	22 - 24 :	
Četnost v rozmezí	25 - 27 :	
Četnost v rozmezí	28 - 30 :	
Četnost v rozmezí	31 - 33 :	
Četnost v rozmezí	34 - 36 :	
Četnost v rozmezí	37 - 39 :	
Četnost v rozmezí	40 - 42 :	

1. Nyní budeme házet dvanáctistěnnou kostkou a pokusíme se na základě našeho vzorku (daného počter
2. Vygenerujte do oblasti U6:U105 celkem 100 reprezentací hodu dvanáctistěnnou kostkou (1-12).
3. Využijte kombinaci relativního a absolutního odkazu pro výpočet postupných průměrů všech dosavadr
4. Jaký je předpokládaný průměr náhodné veličiny hod kostkou, pokud předpokládáme, že je dodekaedr
5. Vytvořte graf s lomenou čárou ukazující, jak konverguje průměrná hodnota se zvyšujícím se počtem ho

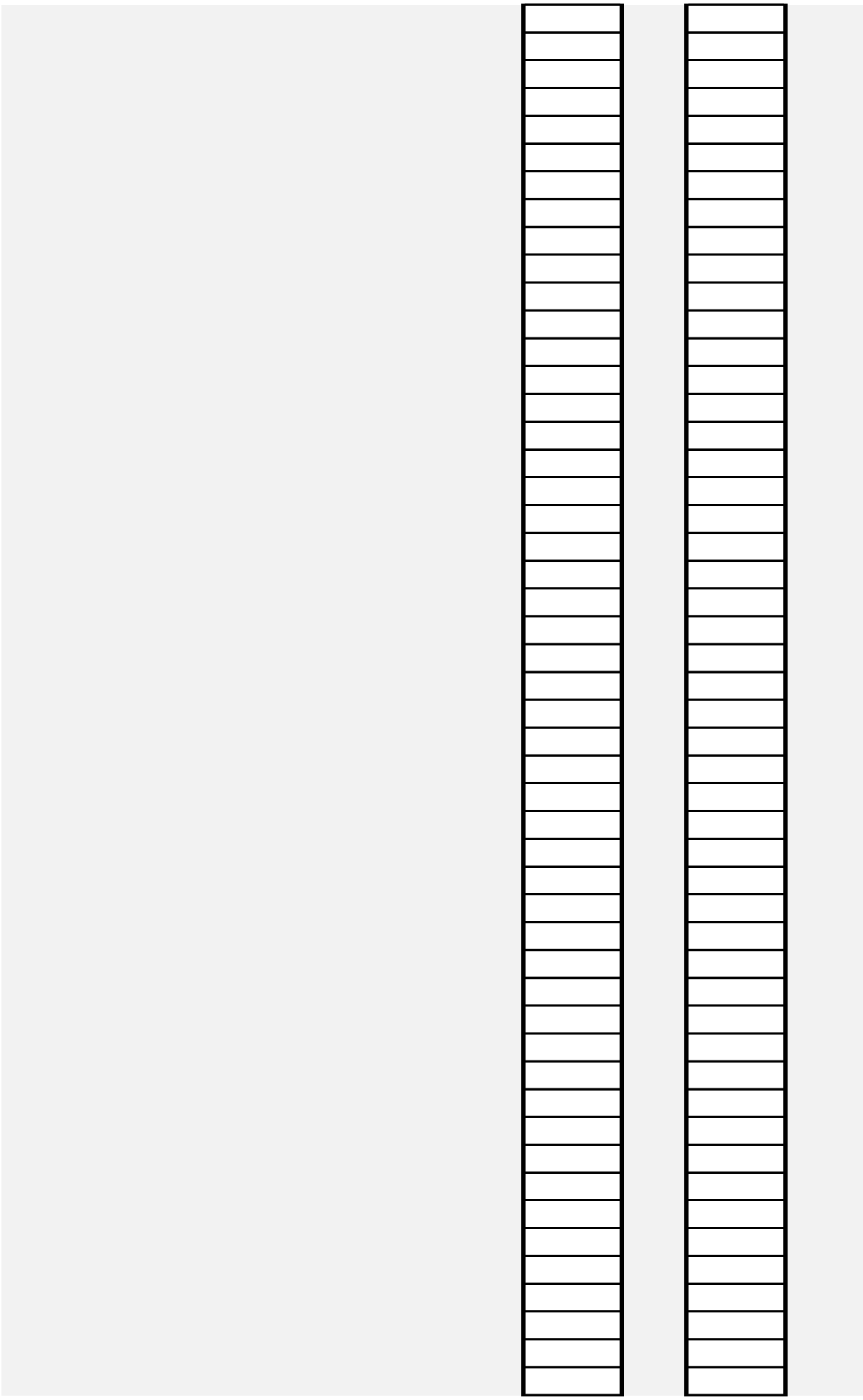

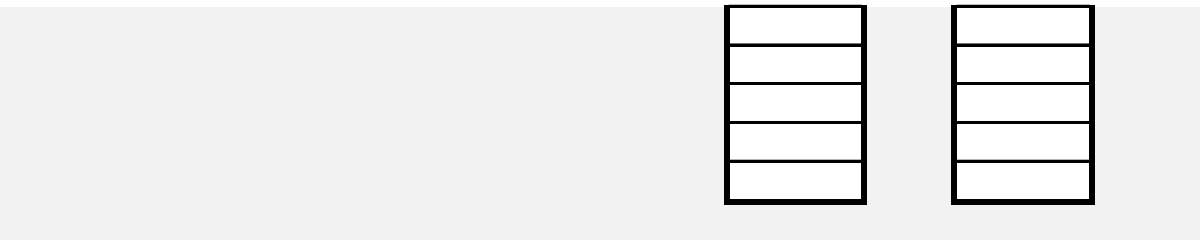

Graf:

m hodů) odhadnout střední hodnotu (průměr) náhodné veličiny - hodu kostkou.

ních hodů ve sloupci V.
dokonale pravidelný?
odů kostkou.

Předpoklad	Hod	Průměr